10000より大きい数

お金を数える[4]

月　日　時　分～　時　分

名前

1 次のお金をそれぞれ数えて、合計すると何円になるか 答えましょう。

①

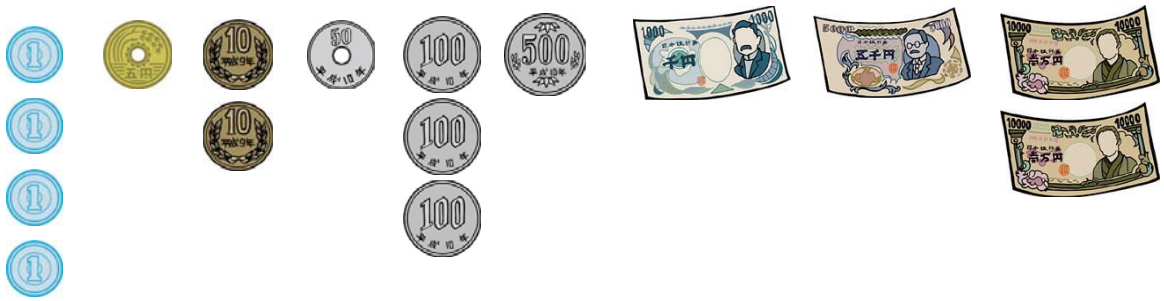

合計　　円

②

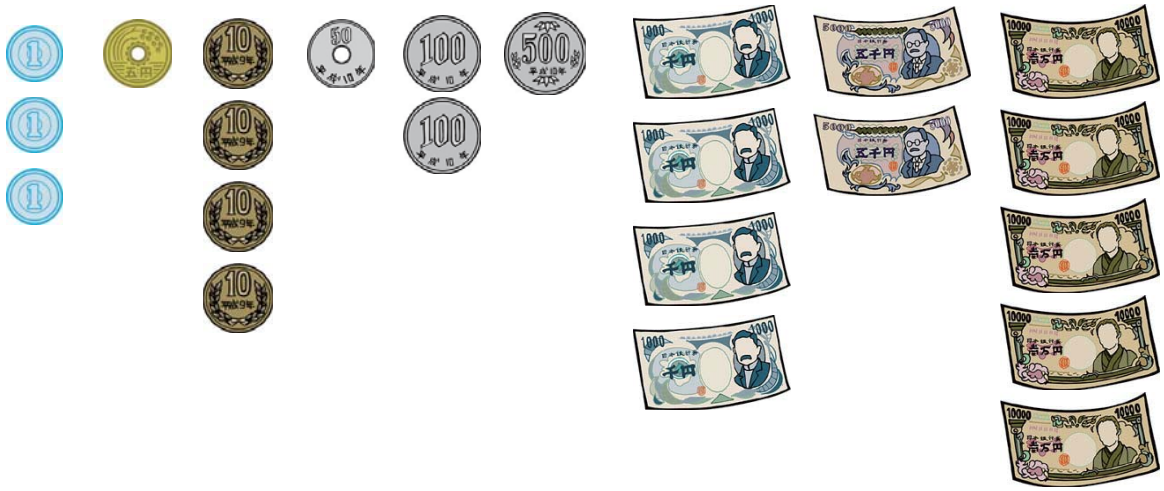

合計　　円

10000より大きい数

お金を数える[4]

1 次のお金をそれぞれ数えて、合計すると何円になるか 答えましょう。

①

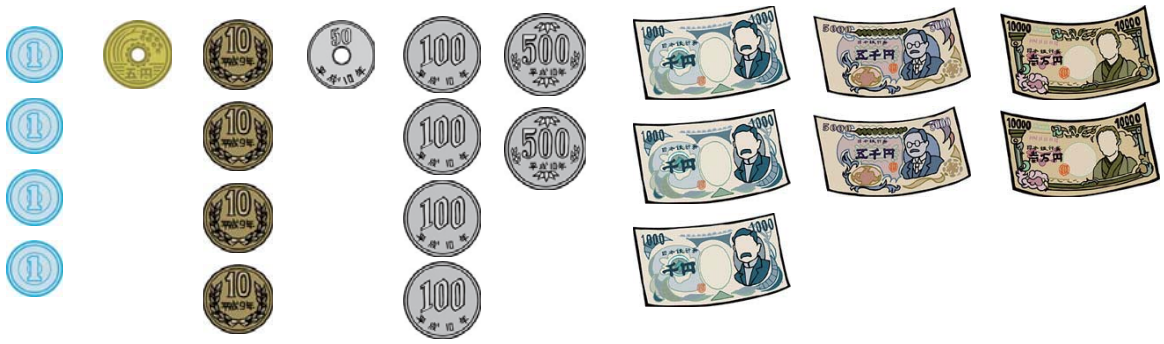

合計　　円

②

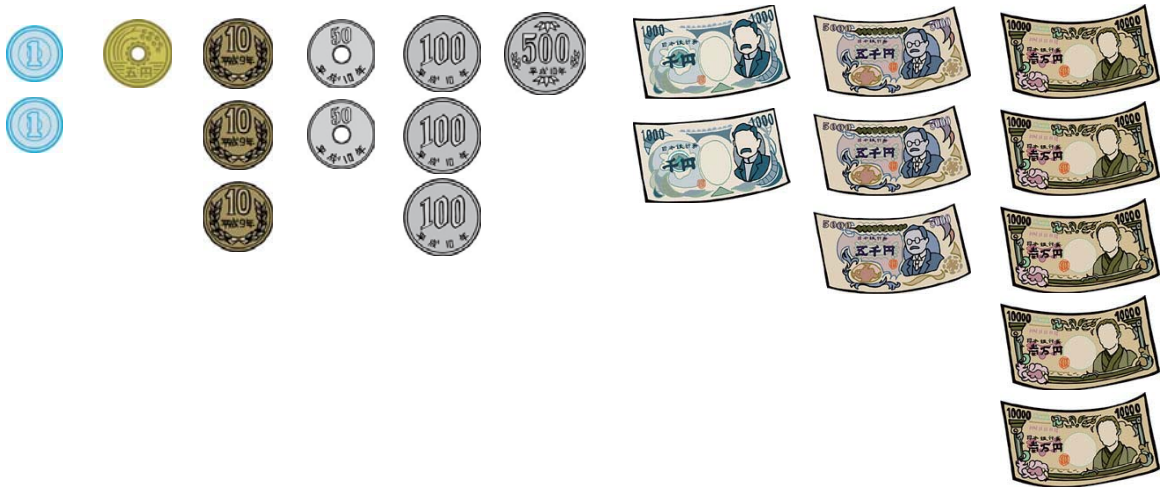

合計　　円

10000より大きい数

お金を数える[4]

1 次のお金をそれぞれ数えて、合計すると何円になるか 答えましょう。

①

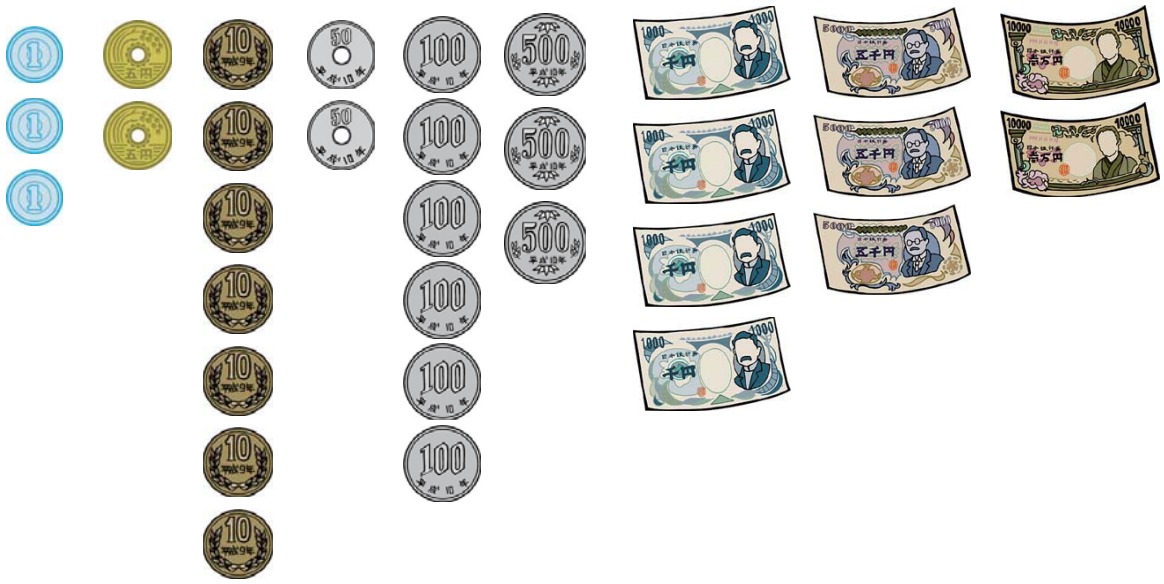

合計　　円

②

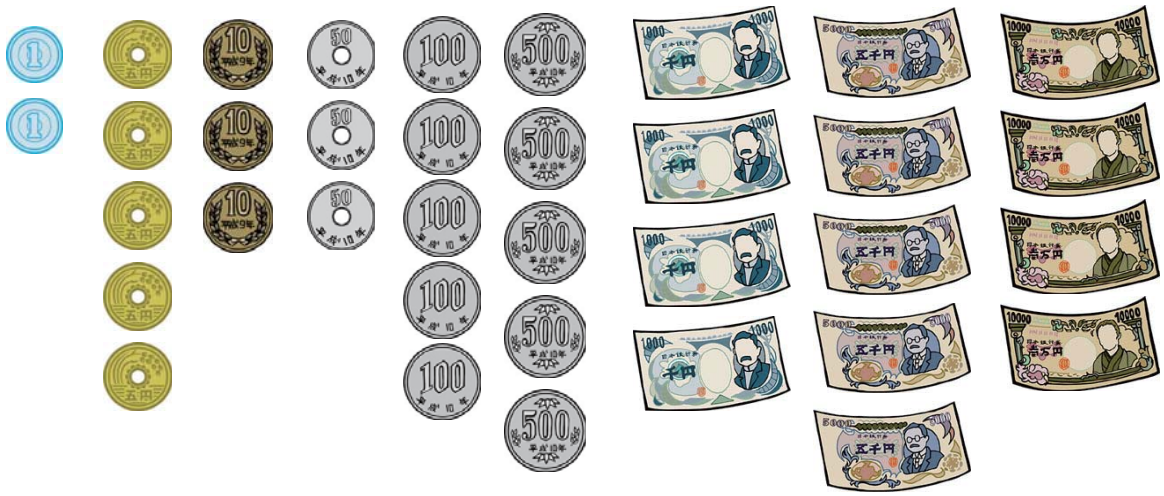

合計　　円

10000より大きい数

お金を数える[4]

月　日　時　分 ～　時　分

名前

1 次のお金をそれぞれ数えて、合計すると何円になるか 答えましょう。

①

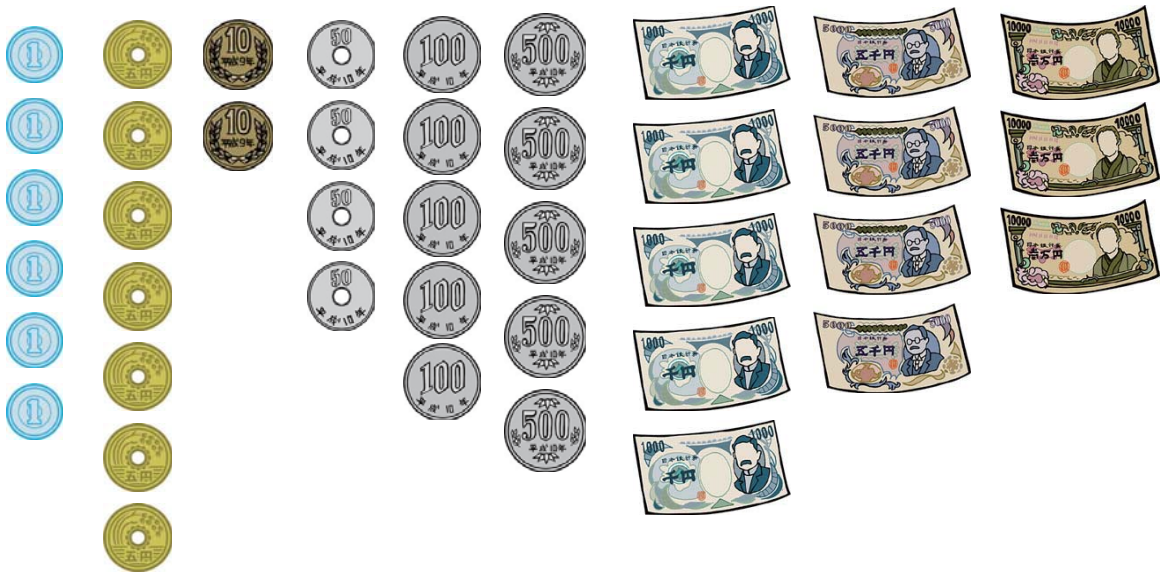

合計　　円

②

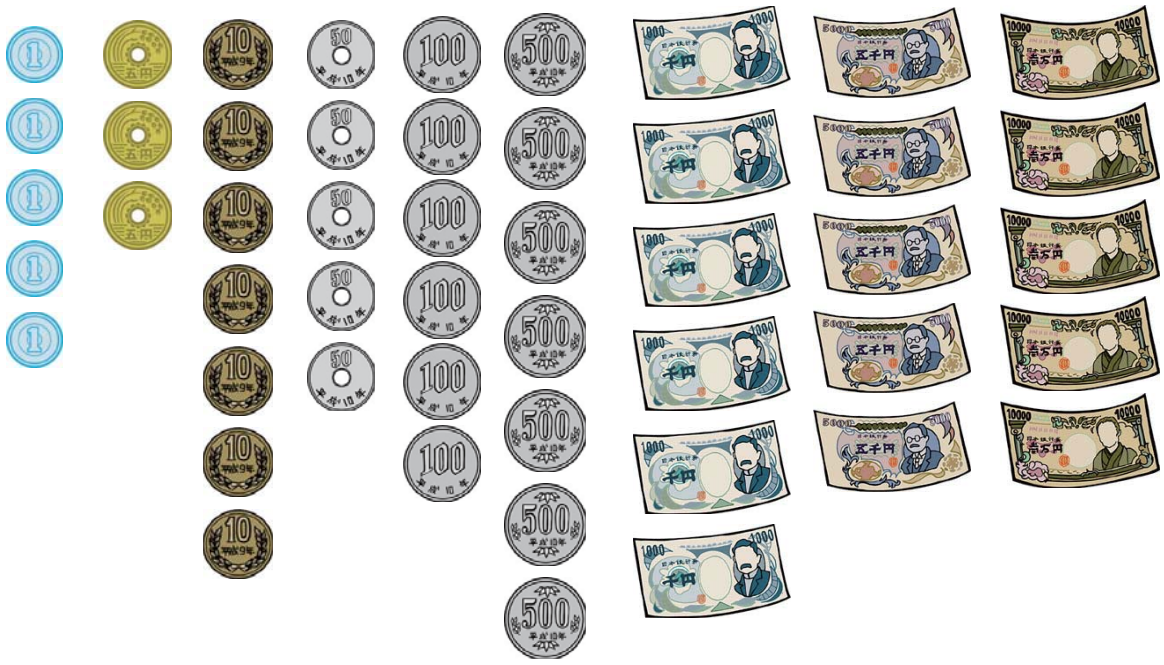

合計　　円